Ночная сорочка.

Конструирование.

7класс.

Мерки

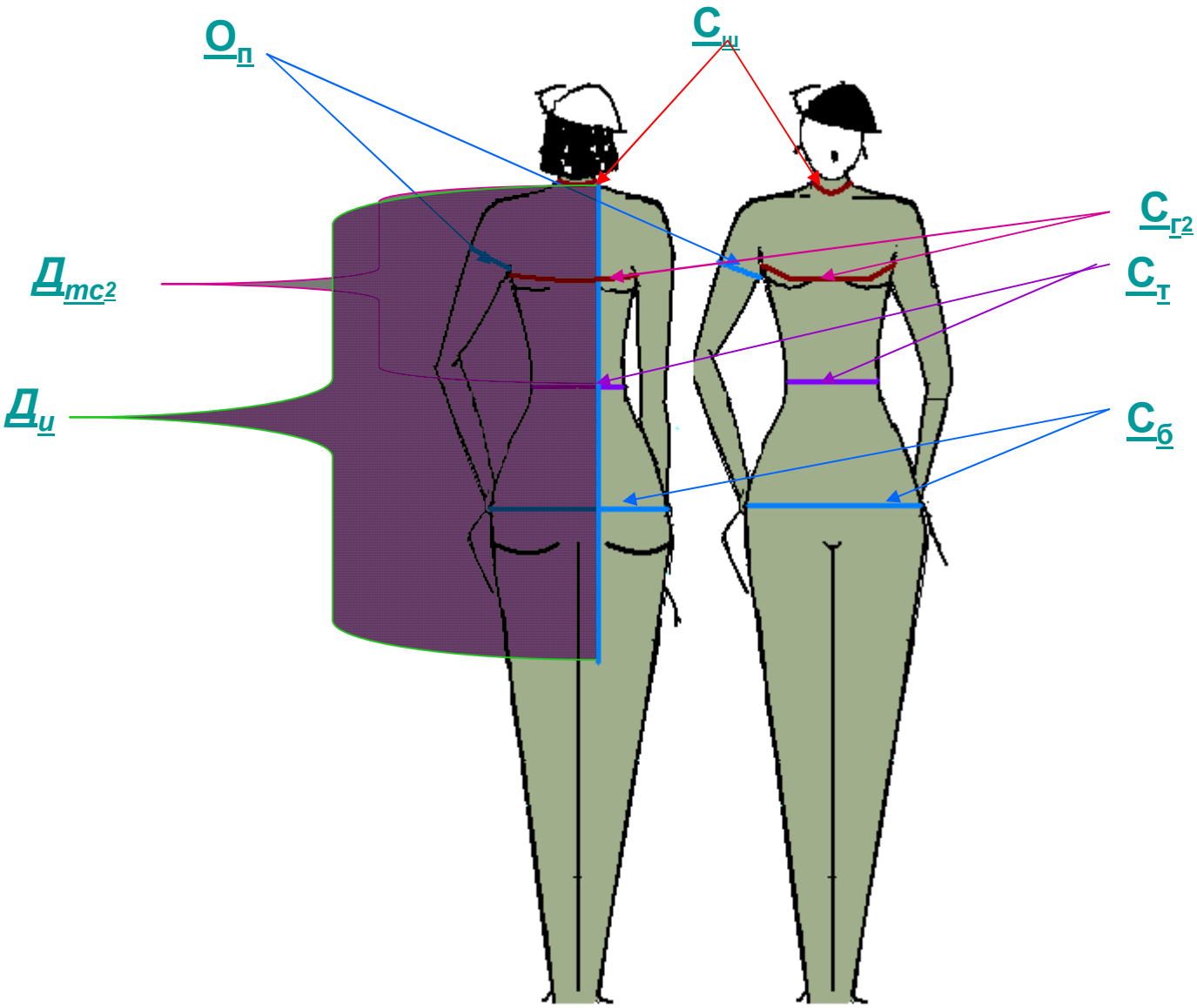

- ***$С_ш$ (полуобхват шеи)-служит для определения размера-ширины и глубины-горловины спинки и полочки.***
- ***$С_{г2}$ (полуобхват груди второй)- служит для определения ширины базисной сетки чертежа.***
- ***$О_п$ (обхват плеча) - служит для определения глубины проймы.***

Мерки

- ***$Д_{тс2}$*** ***(длина спины до талии вторая)- служит для определения уровня талии.***
- ***$Д_{и}$*** ***(длина изделия)- служит для определения длины изделия.***

Оп
Сш
Сг2
Дтс2
Ст
Ди
Сб

Как снимаются мерки?

$С_ш$-

измеряют по основанию шеи: сзади- над 7шейным позвонком, спереди- у ярёмной выемки

$С_{г2}$-

измеряют вокруг туловища: сзади- по нижним углам лопаток, спереди- по выступающим точкам грудных желёз

$О_п$-

измеряют перпендикулярно к оси плеча так, чтобы верхний край сантиметровой ленты касался задних углов подмышечной впадины

Как снимаются мерки?

$С_т$ –

снимают горизонтально вокруг туловища на уровне талии.

$С_б$ -

снимают горизонтально вокруг туловища: сзади- по выступающим точкам ягодиц, спереди- с учётом выступа живота.

Как снимаются мерки?

$Д_{тс2}$- ?

измеряют от горизонтали на линии талии вертикально вверх- параллельно позвоночнику - до высшей точки плечевого шва у основания шеи.

$Д_{и}$- ?

измеряют от высшей точки плечевого шва у основания шеи вертикально вниз до необходимой длины.

Построение чертежа

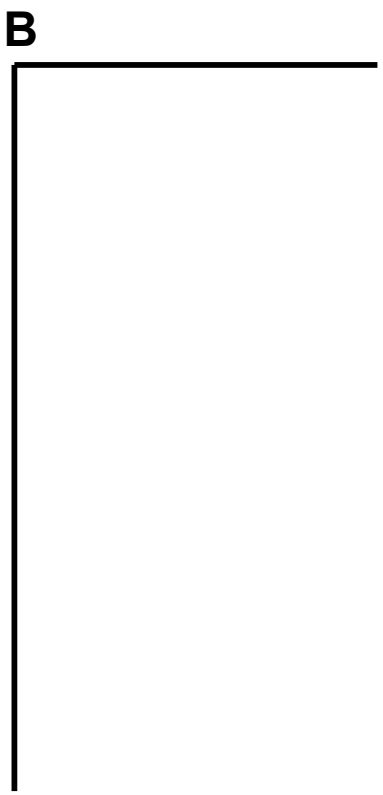

Мерки ***(размер 42-ой): $С_ш$=17см; $С_{г2}$=43,6см; $С_т$=32,5см; $О_п$=26см; $Д_{тс2}$=37см; $Д_и$=88см.***

Прибавки: ***$П_г$=6-8см; $П_{оп}$=5-7см.***

- ***Построить*** ***прямой угол с вершиной в (.)В***

Построение базисной сетки

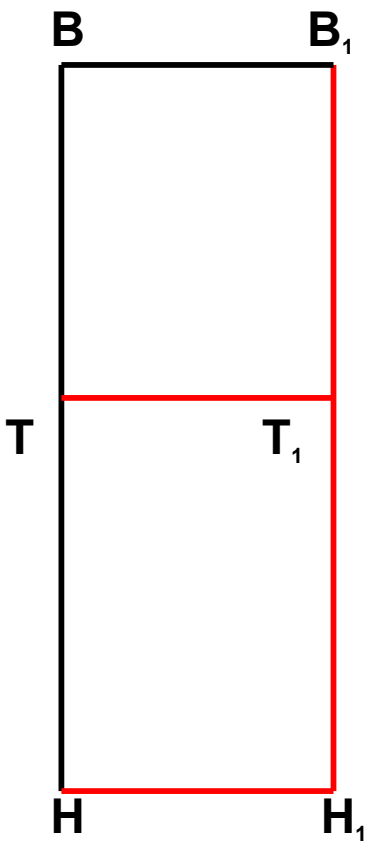

- ***Ширина изделия***

  $ВВ_1=С_{г2}:2+П_г:2=43,6:2+8:2=25,8см$

  (→от(.)В)
- ***Длина изделия***

  $ВН=Д_и=88см$ (↓от (.)В)
- ***Достроить прямоугольник*** **- (.)$Н_1$**
- ***Уровень талии:***

  $ВТ=Д_{тс2}=37см$ (↓ от(.)В)
- ***Провести горизонталь-*** **(.)$Т_1$**

Построение горловины

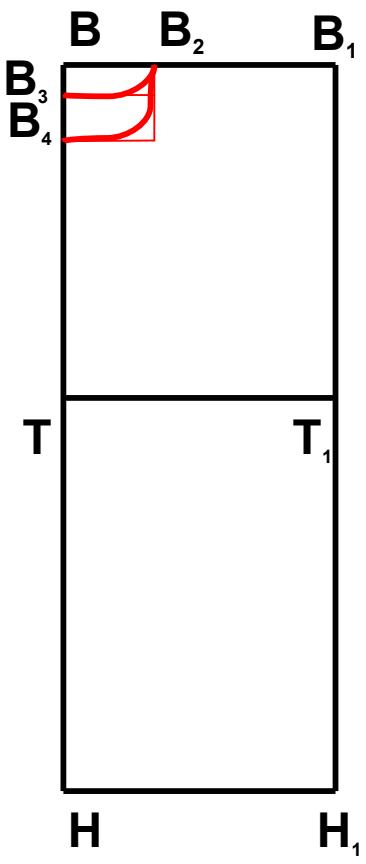

- ***Ширина горловины:***

  $ВВ_2 = С_ш:3+1=17,2:3+1=6,7см$

  (→ от(.)В)

- ***Глубина горловины спинки:***

  $ВВ_3 = ВВ_2:3=2,3см$ (↓ от (.)В)

- ***Оформить горловину спинки плавной лекальной кривой, соединив (..)$В_2$ и $В_3$.***

- ***Глубина горловины полочки:***

  $ВВ_4 = ВВ_2+1=6,7+1=7,7см$ (↓ от(.)В).

- ***Оформить горловину полочки плавной лекальной кривой, соединив (..)$В_2$ и В***

Построение рукава

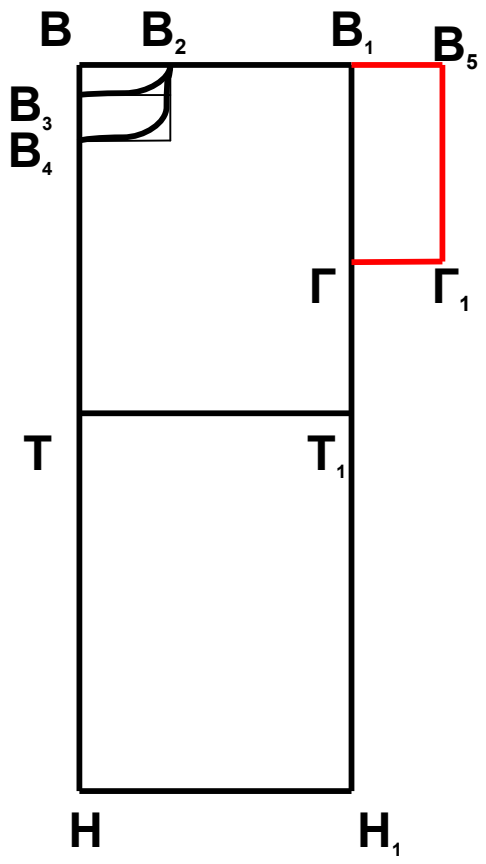

- ***Глубина проймы:***
  $В_1Г=О_п:2+П_{оп}$= 26:2+7=20см
  (↓ от(.)$В_1$).
- ***Длина рукава:***
  $В_1В_5=ГГ_1$=6см (→ от(..)$В_1$ и Г).
- ***Линия низа рукава:***
  соединить (..)$В_5$ и $Г_1$ прямой линией.

Построение прогиба

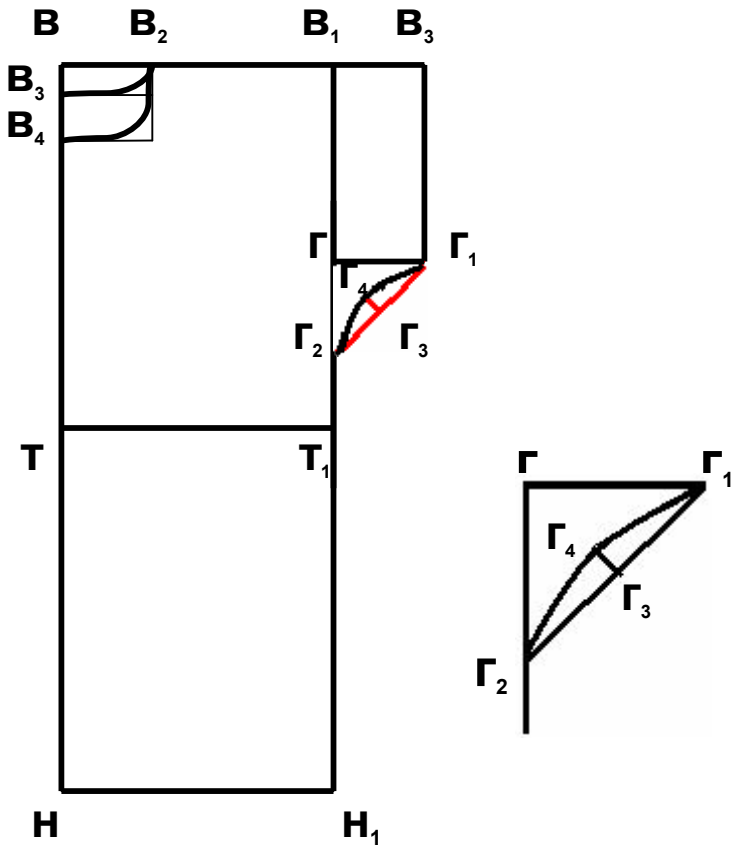

- $ГГ_2=ГГ_1=6$см (↓*от(.)Г*)
- $Г_1Г_3=Г_1Г_2:2$ (↓*по наклонной* $Г_1Г_2$ от (.)$Г_1$)
- ***Восстановить перпендикуляр из(.)*** $Г_3$ ***к наклонной*** $Г_1Г_2$
- $Г_3Г_4=1{,}5$см (↑*по перпендикуляру от* (.)$Г_3$)
- ***Оформить прогиб, соединив*** (..)$Г_1$, $Г_4$ ***и*** $Г_2$ ***плавной лекальной кривой.***

Построение линии бока

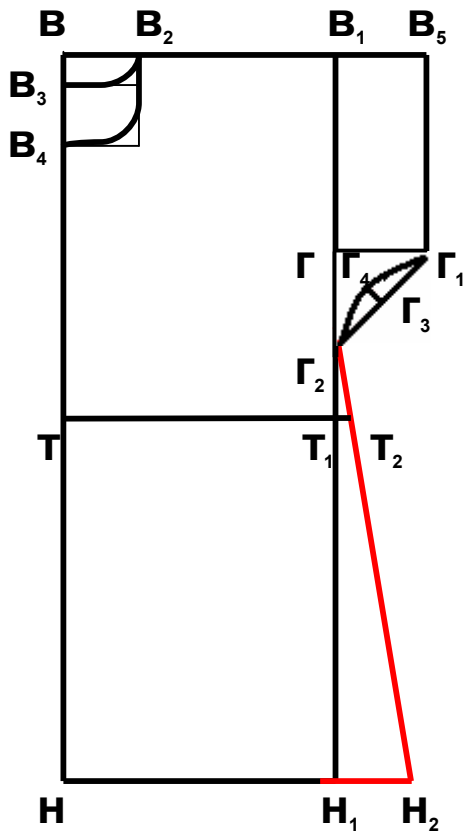

- ***Расширение низа:***

  $Н_1Н_2$=10см ***(→ от (.)$Н_1$)***
- ***Соединить (.)$Г_2$ и(.)$Н_2$ прямой наклонной линией***
- ***Продолжить линию талии → от(.)$Т_1$ до пересечения с линией бока- (.)$Т_2$***

Построение линии низа

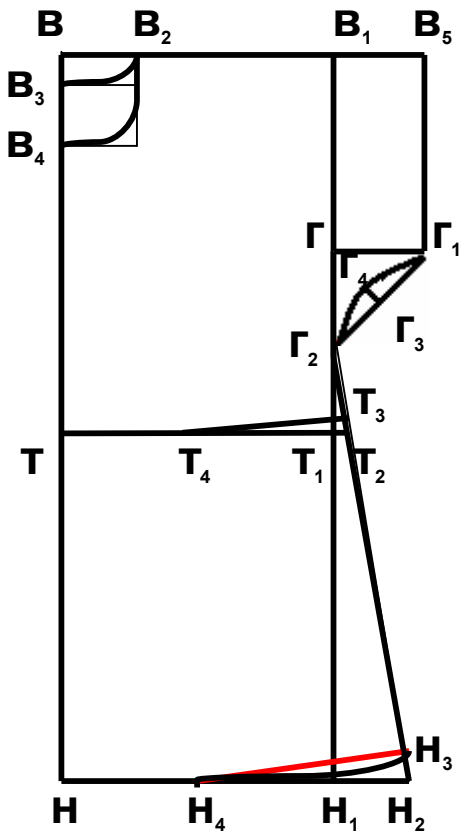

- H_2H_3=1,5см (↑ *по наклонной* $H_2Г_2$).
- HH_4=HH_1:2=25,8:2=12,6см (⟶ *от* (.)Н).
- *Соединить* (.)H_3 и (.)H_4 *прямой наклонной линией.*
- *Оформить линию низа плавной лекальной кривой.*
- *Повышение линии талии*:T_2T_3=1,5см (*от* (.)T_2 ↑ *по наклонной* $H_2Г_2$);
- TT_4=TT_1:2=25,8:2=12,6см (⟶ *от* (.)Т);
- *соединить* (.)T_3 *и* (.)$_{T4}$

Завершение работы над чертежом

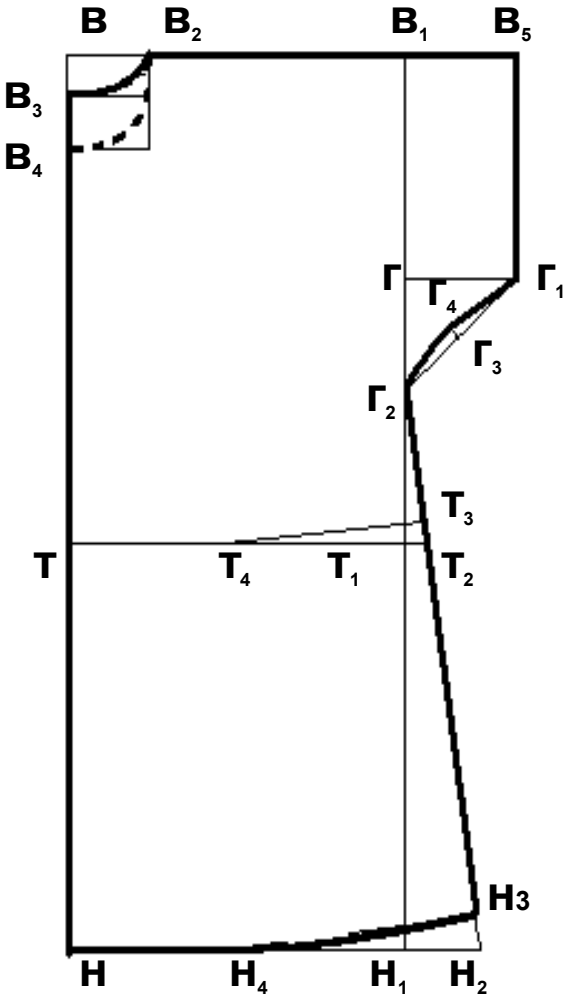

- ***Обвести контур чертежа спинки сплошной основной линией.***
- ***Контур горловины полочки обвести пунктирной линией.***

Инструкционная карта

- ***Сделайте расчёт конструкции изделия на свою фигуру*** *(вставьте вместо многоточия (…) значения своих мерок)*
- ***Построить прямой угол с вершиной в (.)В***
- ***Ширина изделия:*** **$ВВ_1$=$Сг_2$:2+Пг:2=… :2+8:2=…см (→ от(.)В)**
- ***Длина изделия*: ВН=Ди=…см (↓ от (.)В)**
- ***Достроить прямоугольник*** **- (.)Н1**
- ***Уровень талии:*** **ВТ=$Дтс_2$=…см (↓ от(.)В)**
- ***Провести горизонталь-*** **(.)$Т_1$**

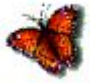

- *Ширина горловины:*

$ВВ_2$=Сш:3+1=… :3+1=…см (→ от(.)В)

- *Глубина горловины спинки:*

$ВВ_3$= $ВВ_2$:3=…см (↓от (.)В)

- *Оформить горловину спинки плавной лекальной кривой, соединив (..)$В_2$ и $В_3$.*
- *Глубина горловины полочки:*

$ВВ_4$= $ВВ_2$+1=… +1=…см (↓от(.)В).

- *Оформить горловину полочки плавной лекальной кривой, соединив (..)$В_2$ и $В_4$.*

- ***Глубина проймы:***
  $В_1Г$=Оп:2+Поп= … :2+7=… см (↓от(.)$В_1$).
- ***Длина рукава:***
  $В_1В_5$=$ГГ_1$=6см (→ *от*(..)$В_1$ и Г).
- ***Линия низа рукава:***
  соединить (..)$В_5$ и $Г_1$ прямой линией.
- **$ГГ_2$=$ГГ_1$=6см (↓*от(.)Г*)**
- **$Г_1Г_3$=$Г_1Г_2$:2 (↓*по наклонной* $Г_1Г_2$ от (.)$Г_1$)**
- ***Восстановить перпендикуляр из(.)$Г_3$ к наклонной $Г_1Г_2$***
- **$Г_3Г_4$=1,5см (↑ *по перпендикуляру от* (.)$Г_3$)**
- ***Оформить прогиб, соединив* (..)$Г_1$, $Г_4$ *и* $Г_2$ *плавной лекальной кривой.***

- *Расширение низа:* $Н_1Н_2$=10см (→ *от* (.)$Н_1$)
- *Соединить* (.)$Г_2$ *и*(.)$Н_2$ *прямой наклонной линией*
- *Продолжить линию талии* → *от*(.)$Т_1$ *до пересечения с линией бока-* (.)$Т_2$
- $Н_2Н_4$=1,5см (↑ *по наклонной* $Н_2Г_2$)
- $НН_3$=$НН_1$:2=…:2=… см (→ *от* (.)Н).
- *Соединить* (.)$Н_3$ и (.)$Н_4$ *прямой наклонной линией.*
- *Оформить линию низа плавной лекальной кривой.*
- *Повышение линии талии*:
  $Т_2Т_4$=1,5см (*от* (.)$Т_2$ ↑*по наклонной* $Н_2Г_2$);
- $ТТ_3$=$ТТ_1$:2=… :2=… см (→ *от* (.)Т);
- *соединить* (.)$Т_3$ *и* (.)$Т_4$
- *Обвести контур чертежа спинки сплошной основной линией, а горловины полочки-пунктирной линией.*

дополнительные материалы

прибавки

- Прибавка ***на свободу облегания и движения (конструктивная прибавка)- это величина, которую добавляют к снятой мерке, чтобы сшитое изделие было достаточно свободным и удобным в носке.***

Базисная сетка

- **Базисная сетка-** ***совокупность вертикальных и горизонтальных линий, определяющих длину и ширину участков чертежа и всего изделия в целом***

Линии чертежа

- **Линии:**

Сплошная основная- ***применяется для обводки контура чертежа***

Сплошная тонкая- ***применяется для построения чертежа(в 2 раза тоньше основной линии)***

- **Буквы:**

печатные, маленькие по размеру, поставленные на горизонталь.